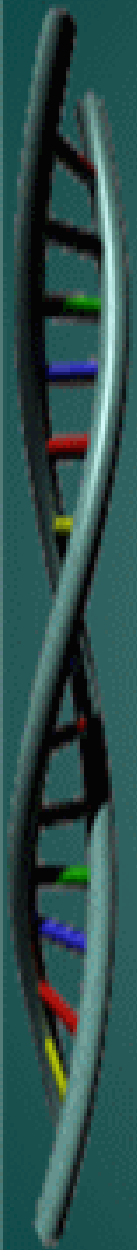




MỖI NGÀY ĐẾN TRƯỜNG
LÀ MỘT NGÀY VUI




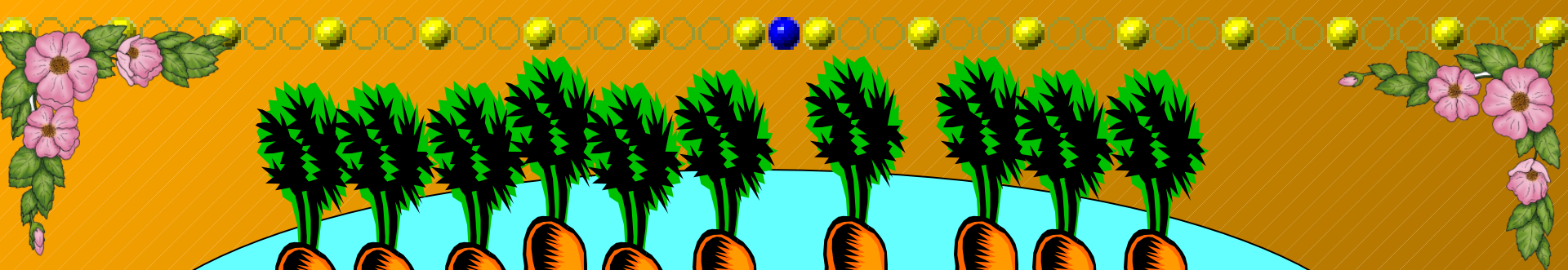



Kiểm tra bài cũ



Con hãy đếm
các vật dưới đây ?








Toán

• MỘT CHỤC – TIA SỐ



Có 10 quả

Có 1chục quả

Toán

• MỘT CHỤC – TIA SỐ

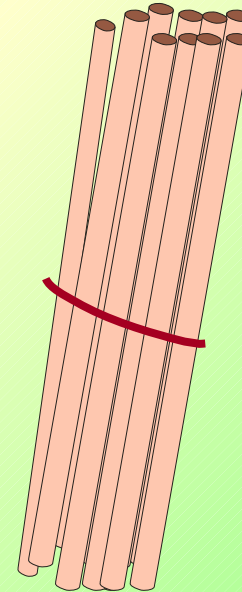


Có 10 que tính





Hay 1 chục que tính

10 đơn vị = 1 chục

Có 10 que tính



Hay 1 chục que tính




Thứ sáu, ngày 26 tháng 12 năm 2008

TOÁN

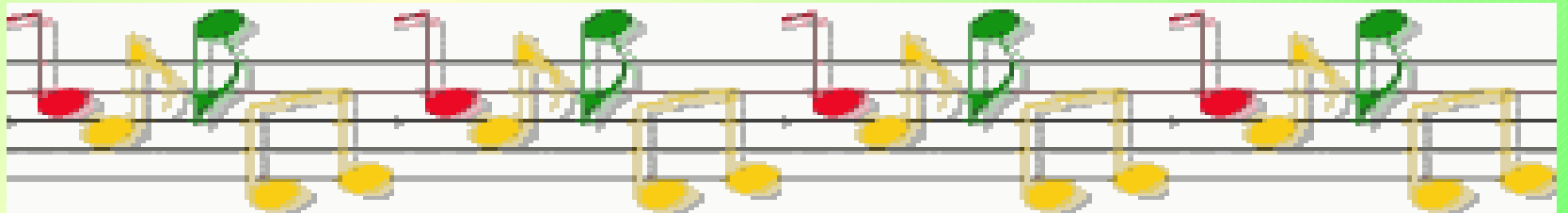
• MỘT CHỤC – TIA SỐ

10 đơn vị = 1 chục

Tia số




Nào mình cùng hát !



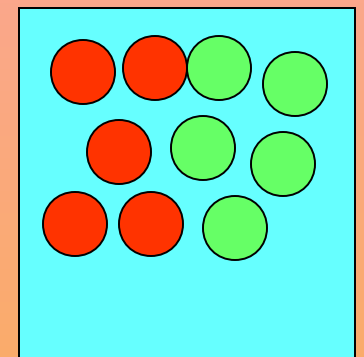
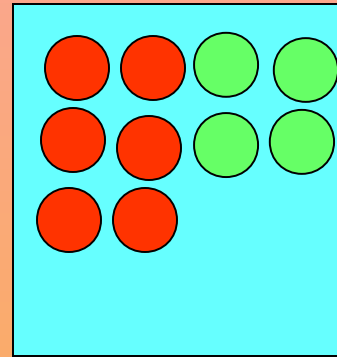
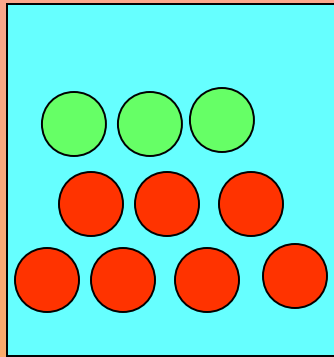
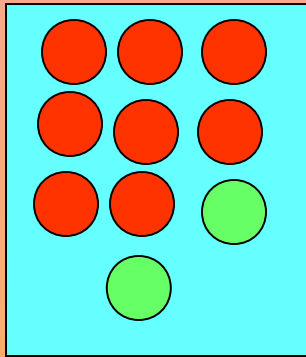
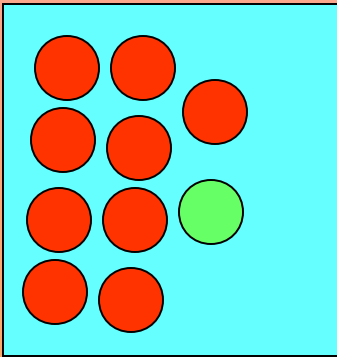
Toán

MỘT CHỤC – TIA SỐ


10 đơn vị = 1 chục



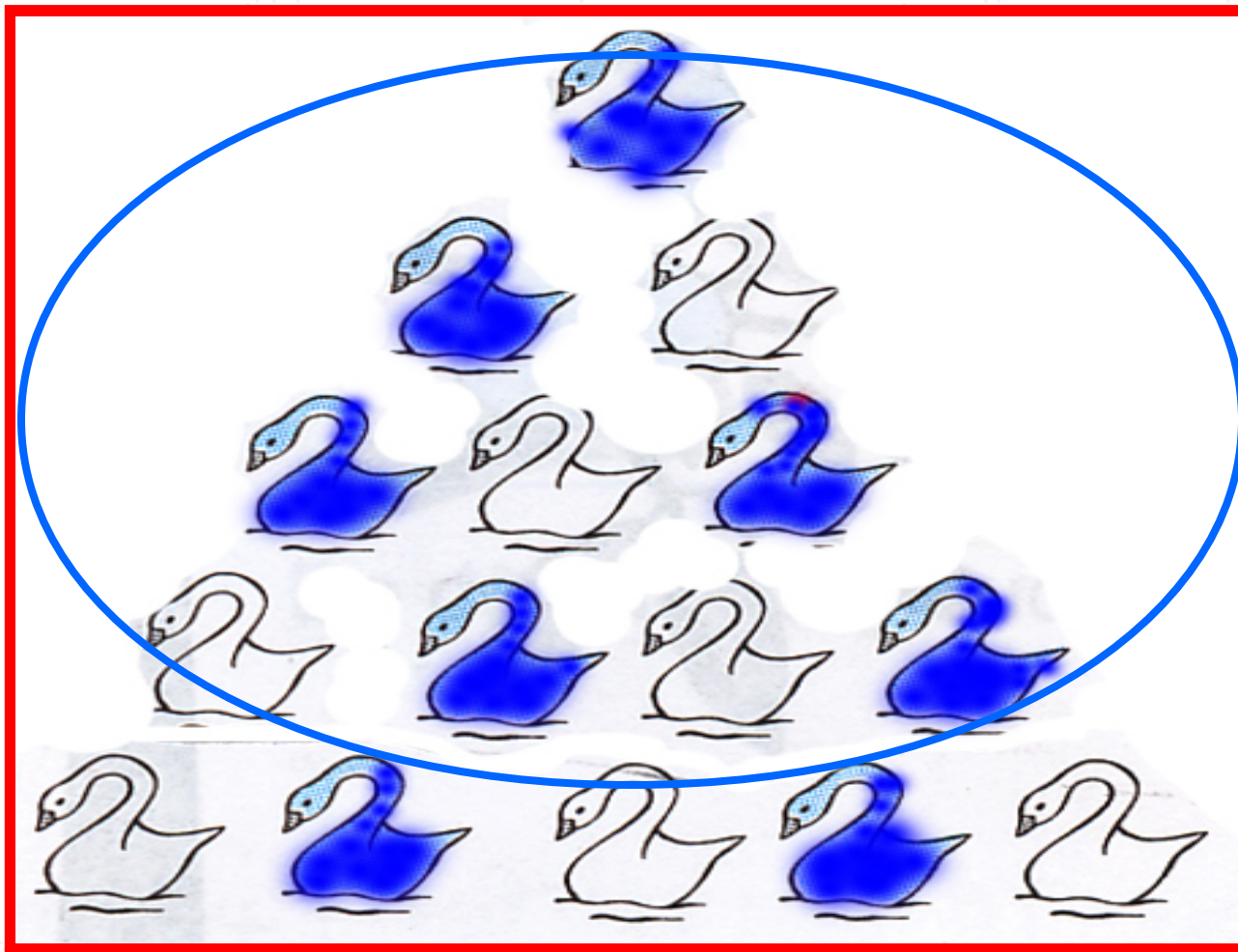
Vẽ thêm cho đủ một chục chấm tròn




2 Khoanh vào một chục con vật (theo mẫu)




2 Khoanh vào một chục con vật (theo mẫu)



2 Khoanh vào một chục con vật (theo mẫu)



2 Khoanh vào một chục con vật(theo mẫu)



3 Điền số vào dưới mỗi vạch của tia số

